GÖKTÜRK İLKOKULU 1-D SINIFI Bahattin AYDIN	DERS : MATEMATİK	KONU : ÇIKARMA İŞLEMİ	
	ADI SOYADI :	VELİ İMZA	
	OKUL NO :		

1.

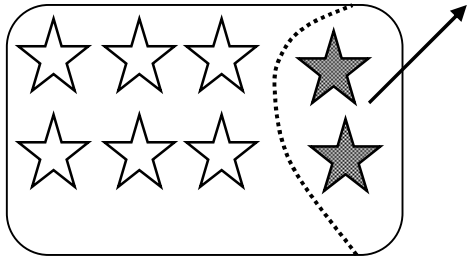

Aşağıdaki şekilleri inceleyiniz. Sonra çıkarma işlemini yapınız.

8 – 2 = ..

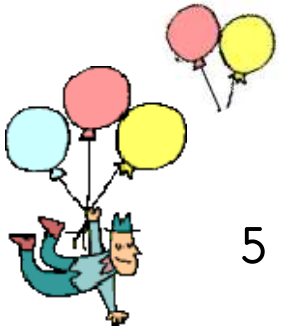

8'den 2 çıktı, ... kaldı.

5 – 2 = .

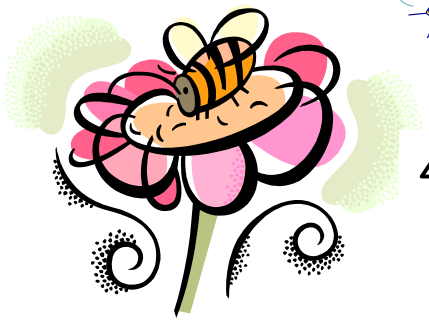

5 balondan 2'si uçtu .....'ü kaldı.

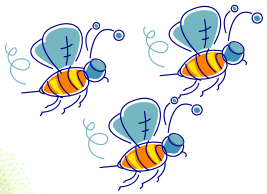

4 – 3 = .

4 arıdan 3'ü uçtu.....'i kaldı.

2.

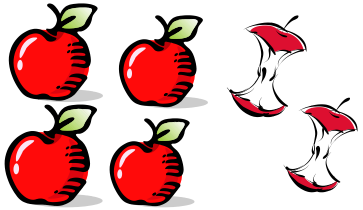

Şekilleri inceleyerek çıkarma işlemlerini yapınız.

6 – 2 = .

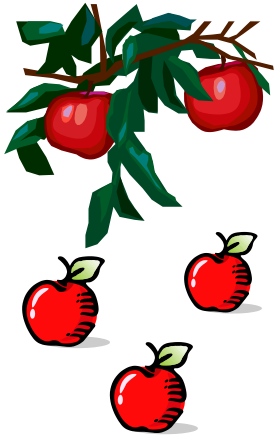

6'dan 2 çıktı..... kaldı.

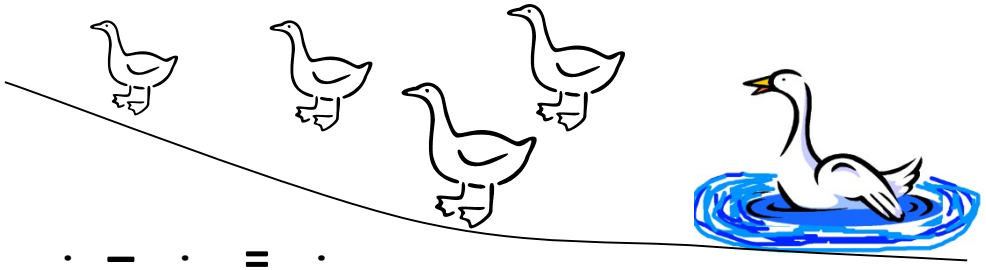

. – . = .

... 'ten ... çıktı ... kaldı.

. – . = .

... 'ten ... çıktı ... kaldı.

3.

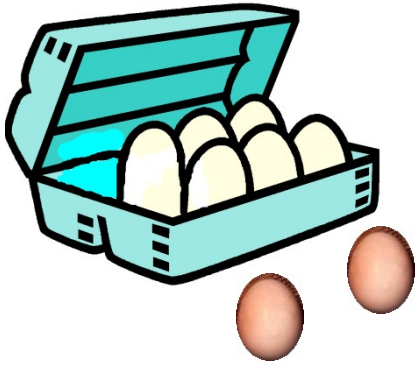

Şekilleri inceleyerek çıkarma işlemlerini yapınız.

8 – 2 = .

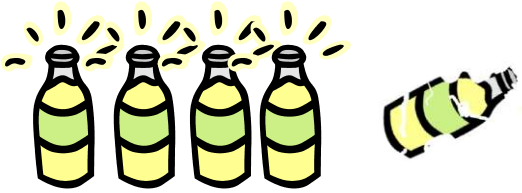

8'den 2 çıktı..... kaldı.

5 – 1 = .

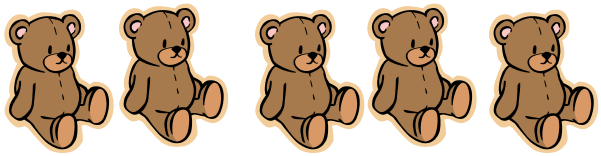

... eksi .... eşittir .... eder.

9 – 4 = .

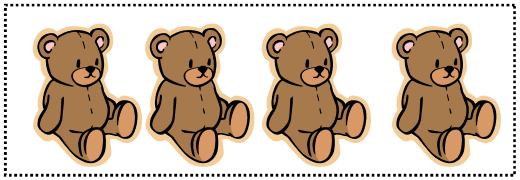

9 oyuncağın 4'ü satıldı
....oyuncak kaldı.

4. Aşağıdaki çıkarma işlemlerini yapınız.

9 – 2 = . 3 – 2 = .

8 – 5 = . 6 – 3 = .

4 – 2 = . 5 – 4 = .

7 – 3 = . 9 – 6 = .

5. Aşağıdaki çıkarma işlemlerini yapınız.

5	6	4	7
– 4	– 2	– 1	– 2

6.

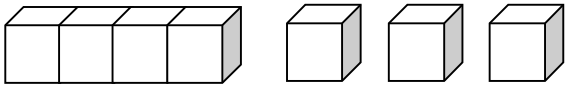

Şekilleri inceleyerek çıkarma işlemini yapınız.

7 – 3 = .

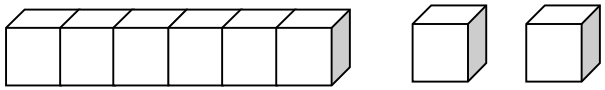

7 kutudan 3 kutu çıktı ..... kutu kaldı.

8 – 2 = .

8 kutudan 2 kutu çıktı ..... kutu kaldı.