NESNELERİ SAYIYORUM

Aşağıdaki tabloda verilen görselleri ayrı ayrı sayarak kaç tane olduklarını üzerindeki boş kutulara yazınız.

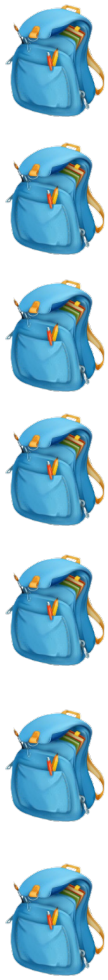	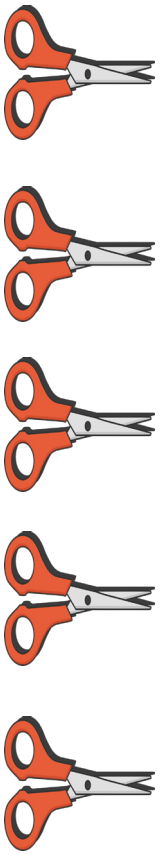	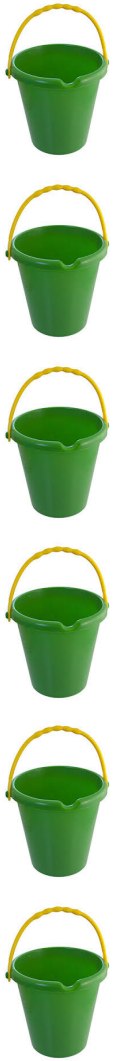	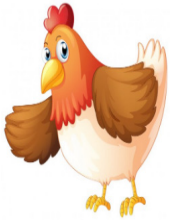	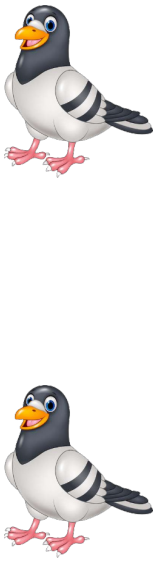	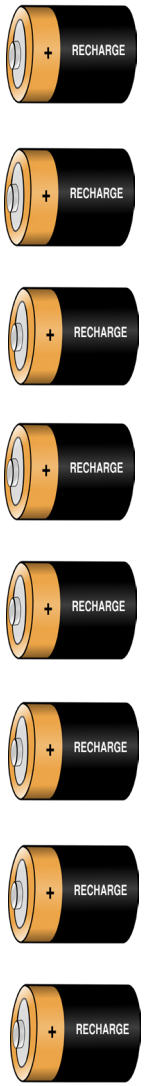	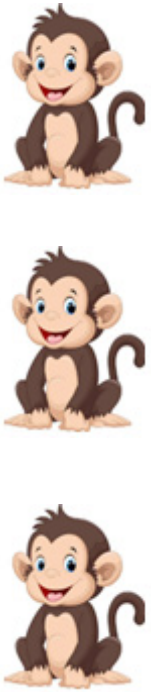		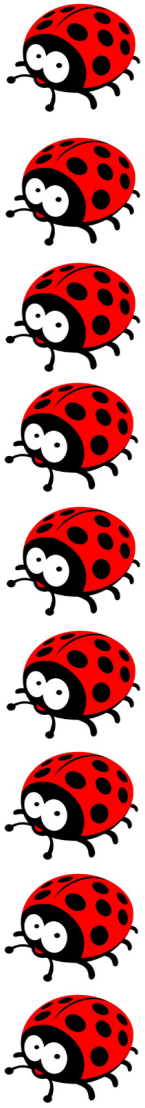	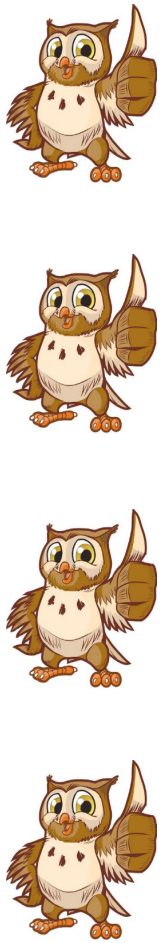