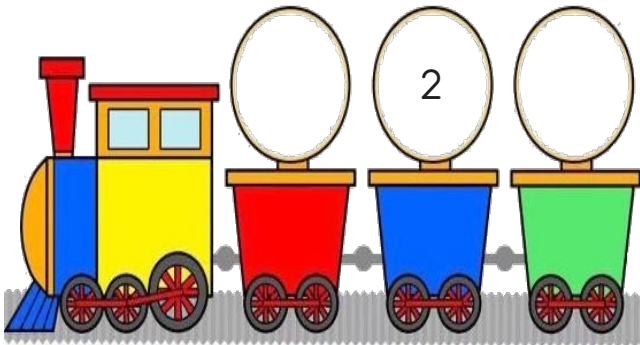
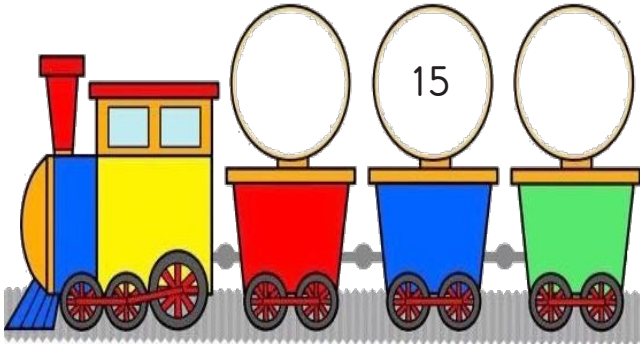

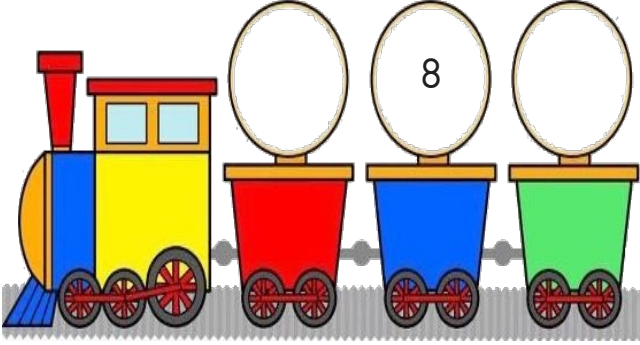



20'YE KADAR OLAN SAYILARI ÖĞRENİYORUM

Aşağıdaki sayılardan bir önce ve bir sonra
gelen sayıları yazınız.



20'YE KADAR OLAN SAYILARI ÖĞRENİYORUM

Aşağıdaki sayılardan bir önce ve bir sonra
gelen sayıları yazınız.

