TATİL EĞLENCEM

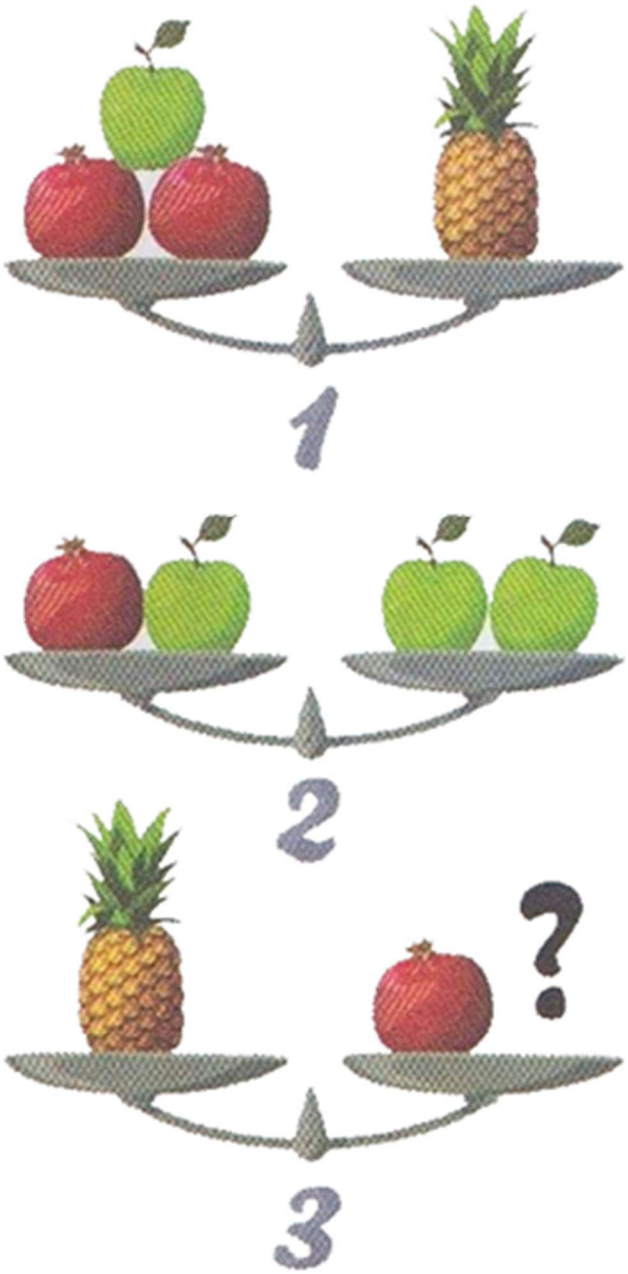

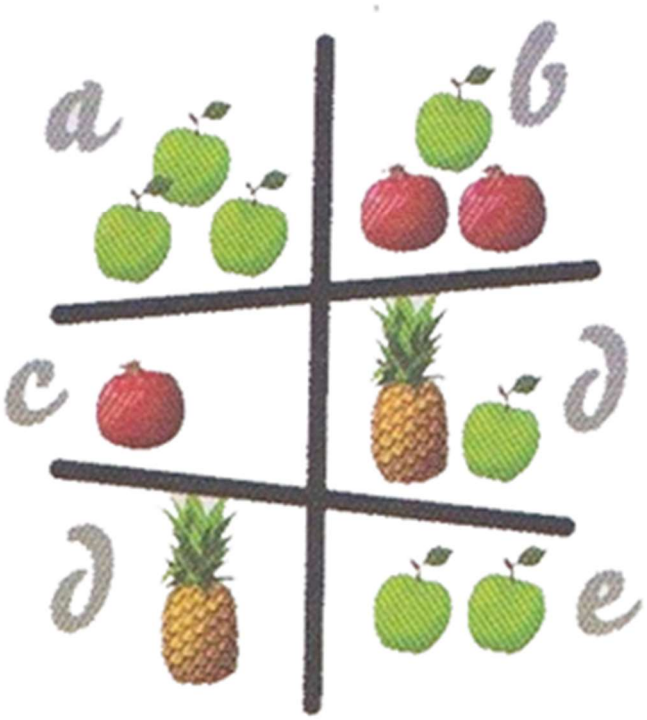

- Birinci ve ikinci terazi dengededir. Meyve gruplarından hangilerini üzerine koyduğumuzda üçüncü terazi de dengede kalabilir? Gösterebilir misin?

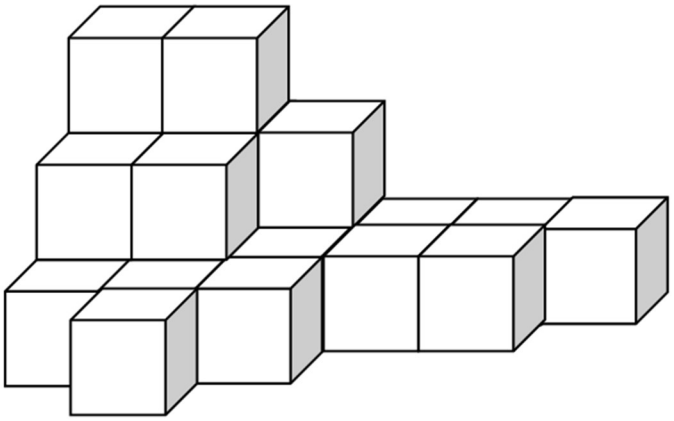

- Yandaki şekilde kaç adet küp vardır?

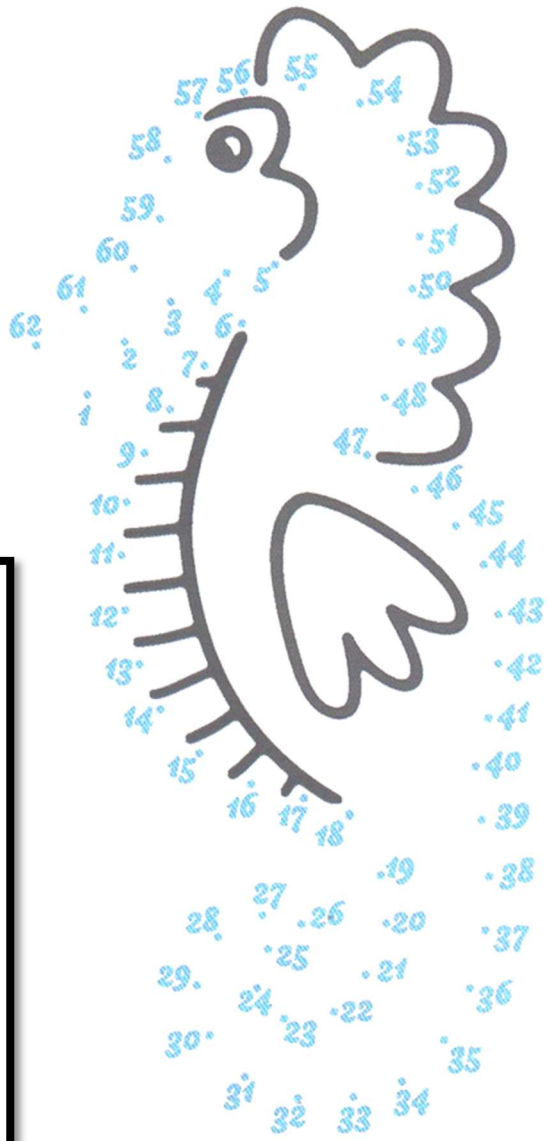

- Birden başlayıp sırasıyla sayarak sayıları birleştirelim. Ortaya çıkan resmi istediğin renklere boyayabilirsin.

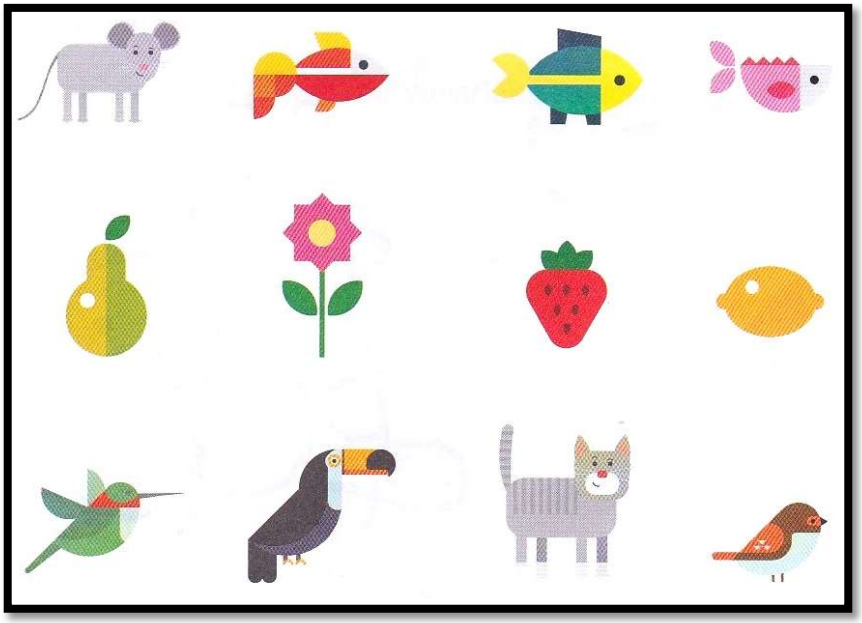

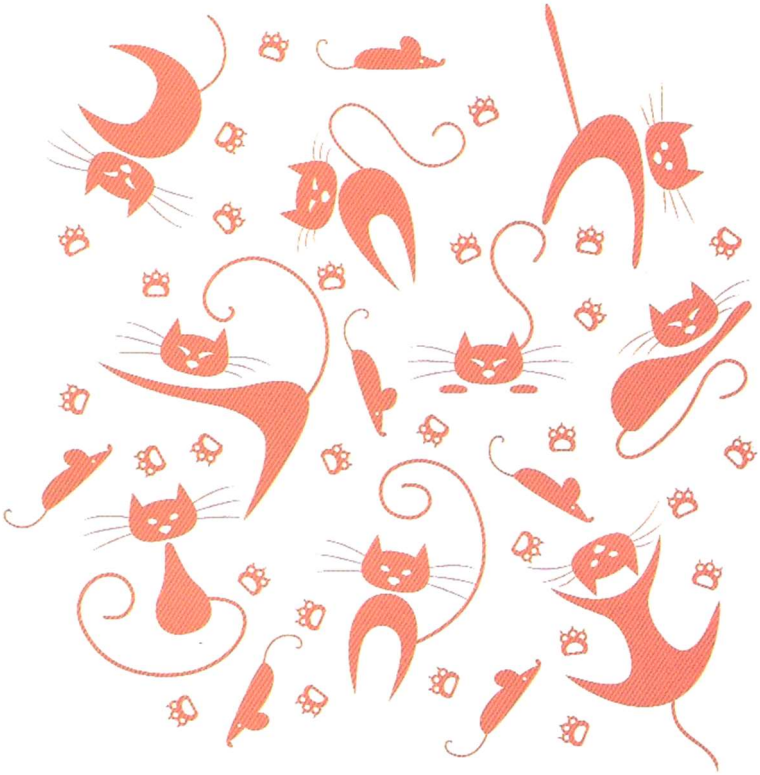

- Her sırada farklı olanı bulup işaretleyebilir misin?

- Yandaki resimde kaç tane kedi ve fare olduğunu sayıp aşağıdaki dairelerin içine yazabilir misin?

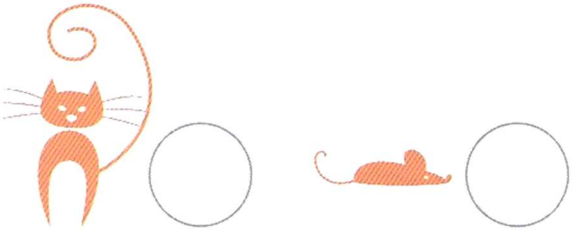

Uçağın yere inebileceği rotayı bularak pilotumuza yardımcı olalım.

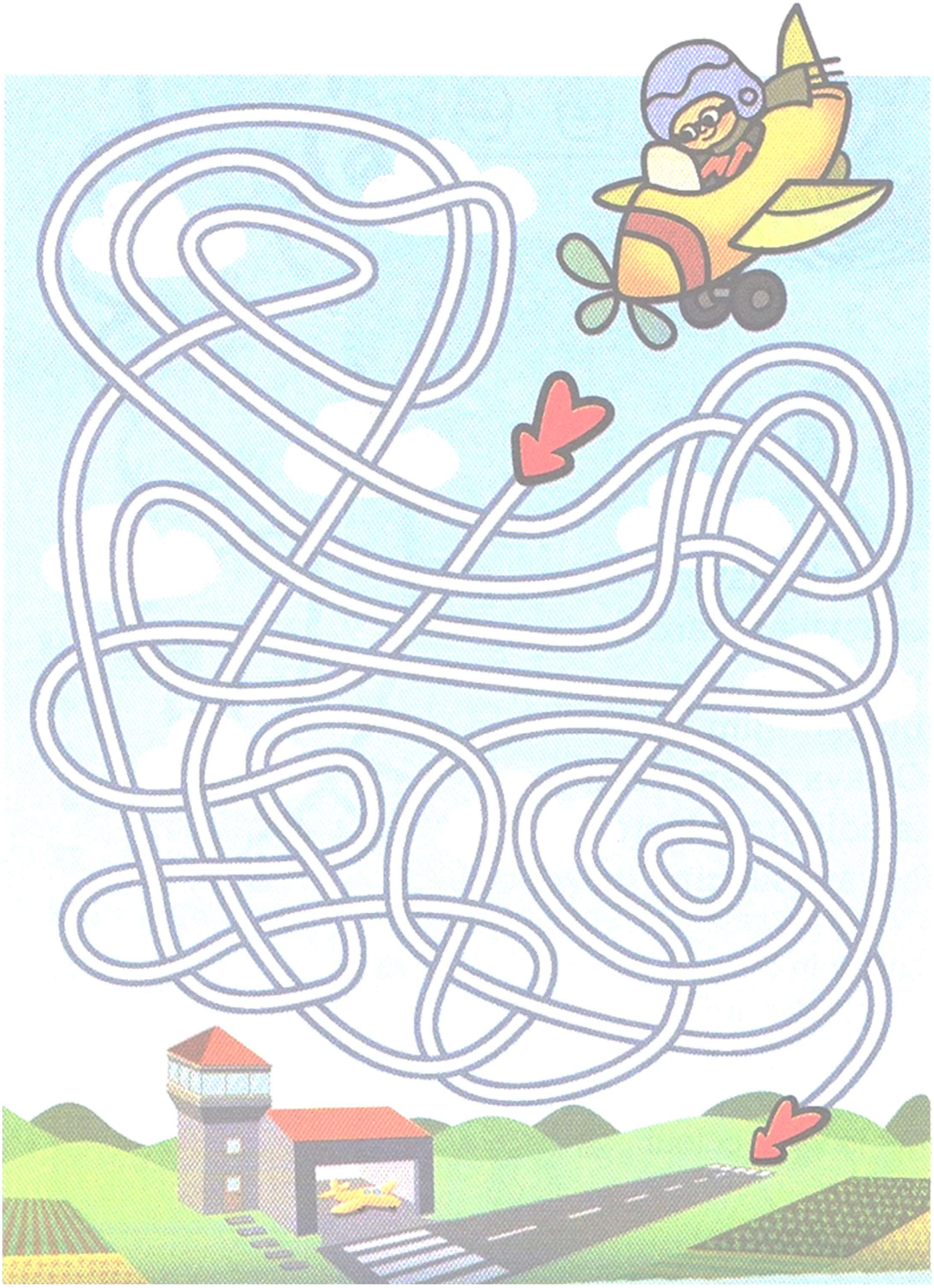

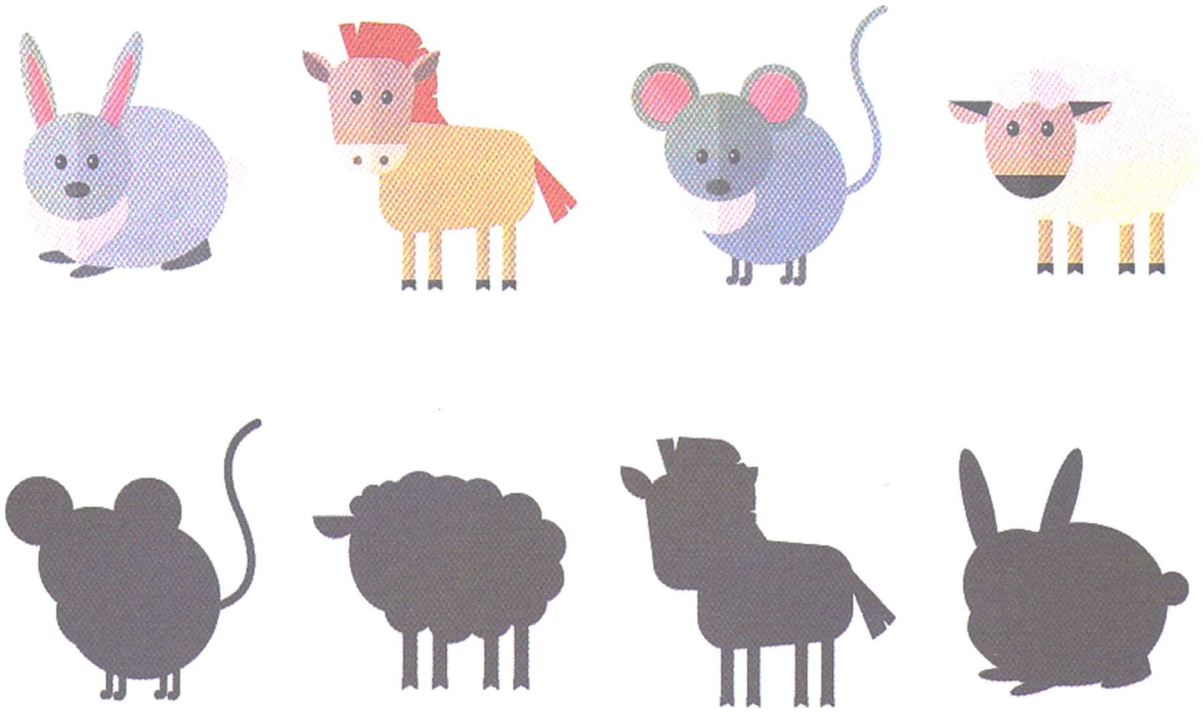

- Hangi gölge hangi hayvana aittir. Eşleştirerek gösterebilir misin?

- Aşağıdaki sayı dizisinin doğru olması için soru işareti yerine hangi sayı gelmelidir?

3456 4567 5678 ?

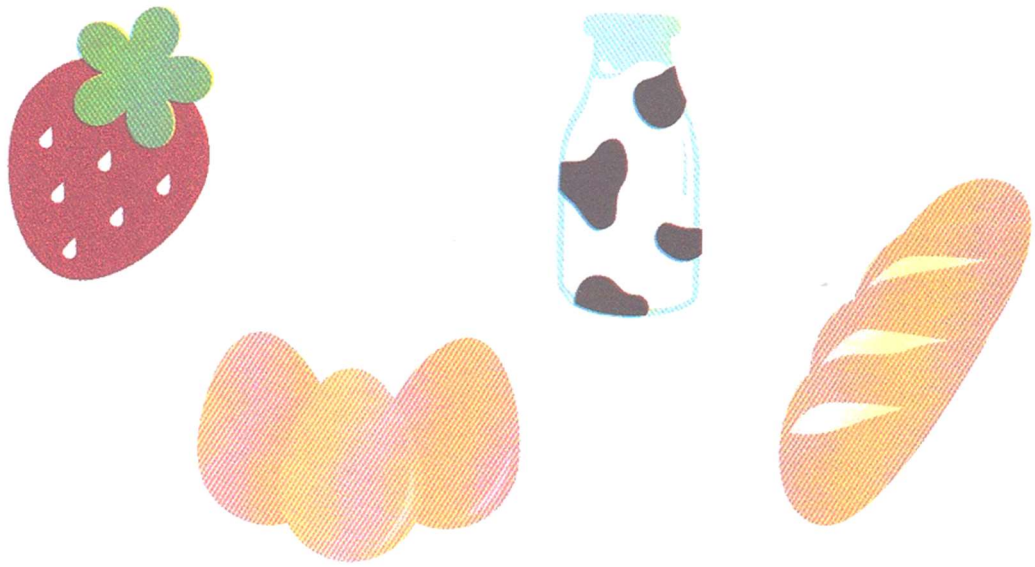

- Aşağıdakilerden hangileri hayvansal besin **değildir**?